Je m'appelle : …….. date :

CP MESURES - MESURER DES SEGMENTS / UTILISER LA REGLE

1 Tom, Lisa et Mathis mesurent un segment avec leur règle graduée. Deux enfants commettent des erreurs.

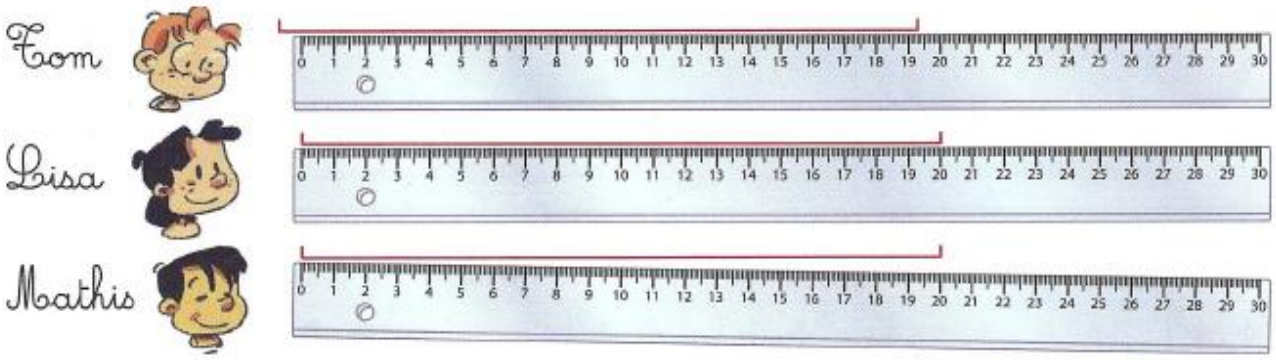

Complète les phrases avec le prénom qui convient.

…….. ne place pas la règle exactement sur la ligne.

…….. ne place pas correctement le zéro de la règle à l'extrémité du segment.

…….. place la règle correctement.

2 Ecris sur chaque bande sa mesure en centimètres (cm).

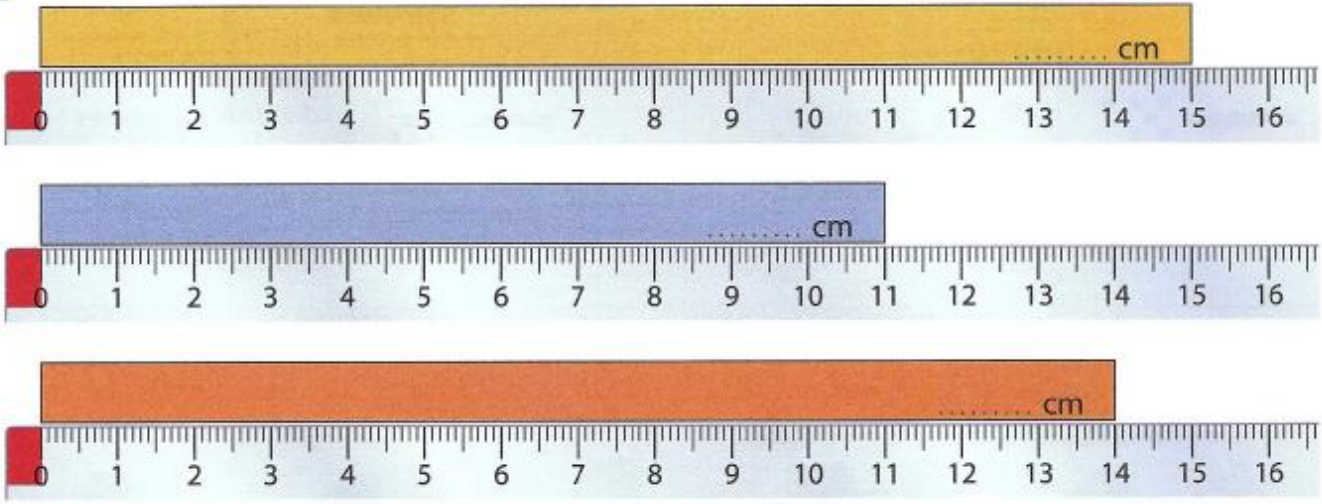

3 Mesure chaque segment et écris le résultat.

A B

AB mesure ……..

C D

CD mesure ……..

E F

EF mesure ……..

G H

GH mesure

4.

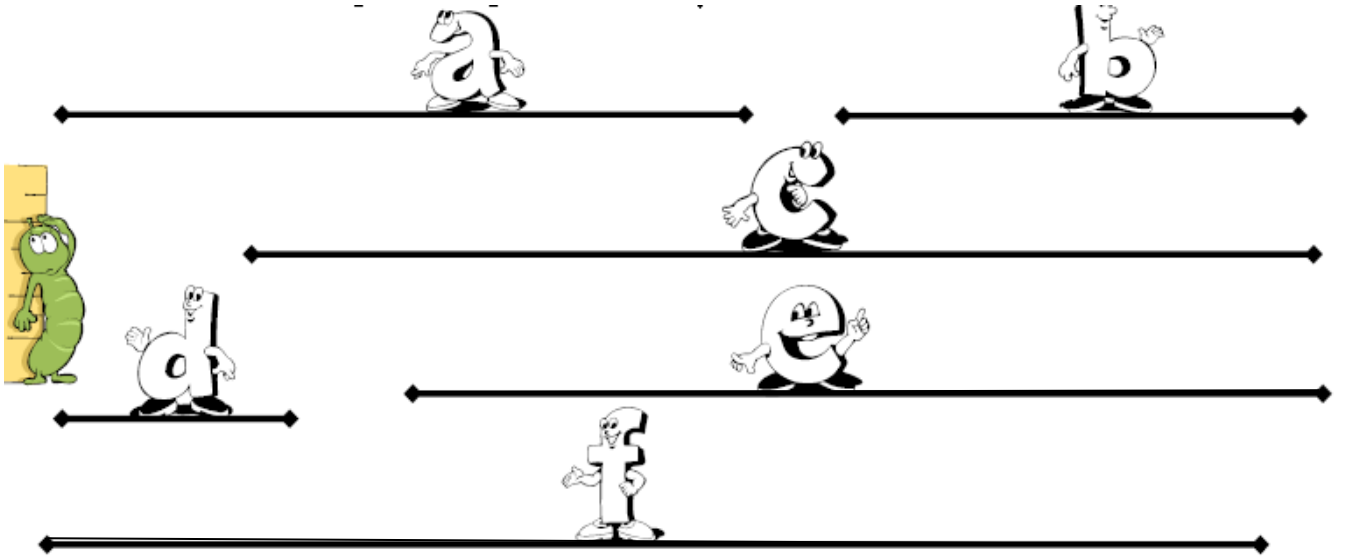

Mesure avec ta règle le segment de chaque lettre et remplis le tableau.

.... cm	.... cm	.... cm	.... cm	.... cm	.... cm

5.

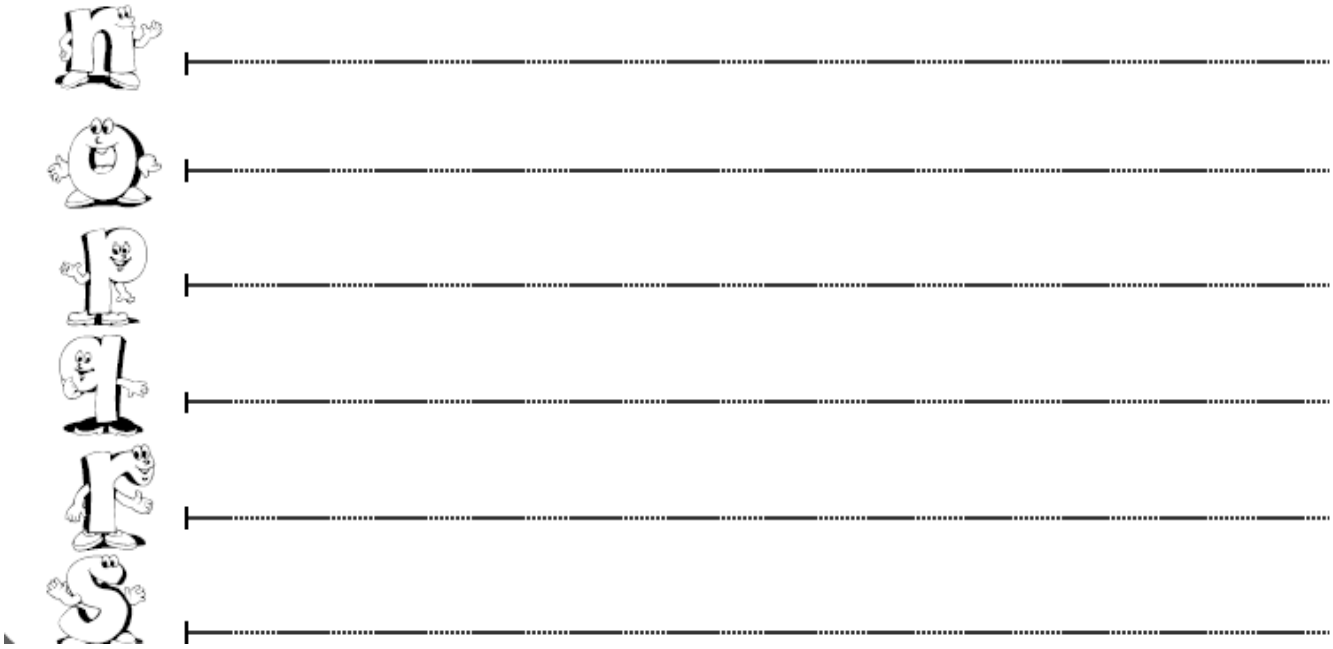

Trace le segment à la bonne mesure pour chaque lettre.

4 cm	13 cm	11 cm	8 cm	5 cm	10 cm